Problème n°1 :

Une fermière a ramassé 28 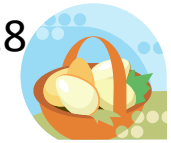

Combien de 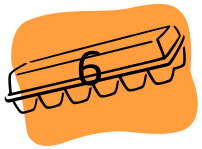

faut-il pour les ranger?

Problème n°2 :

30 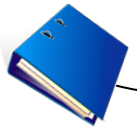 2€

Combien dépense - t-on ?

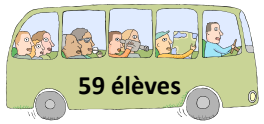

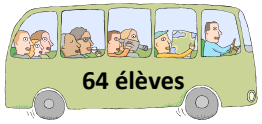

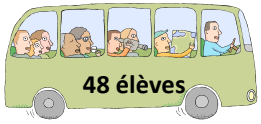

Problème n°1:

Visite du musée

Combien d'élèves vont au musée ?

Problème n°2 :

52 images 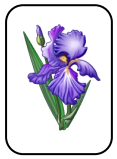 → 2 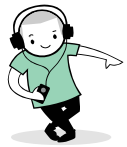

Combien d'images chacun a - t - il ?

©beameline